DÍA 1: CONTAMOS HASTA 100.

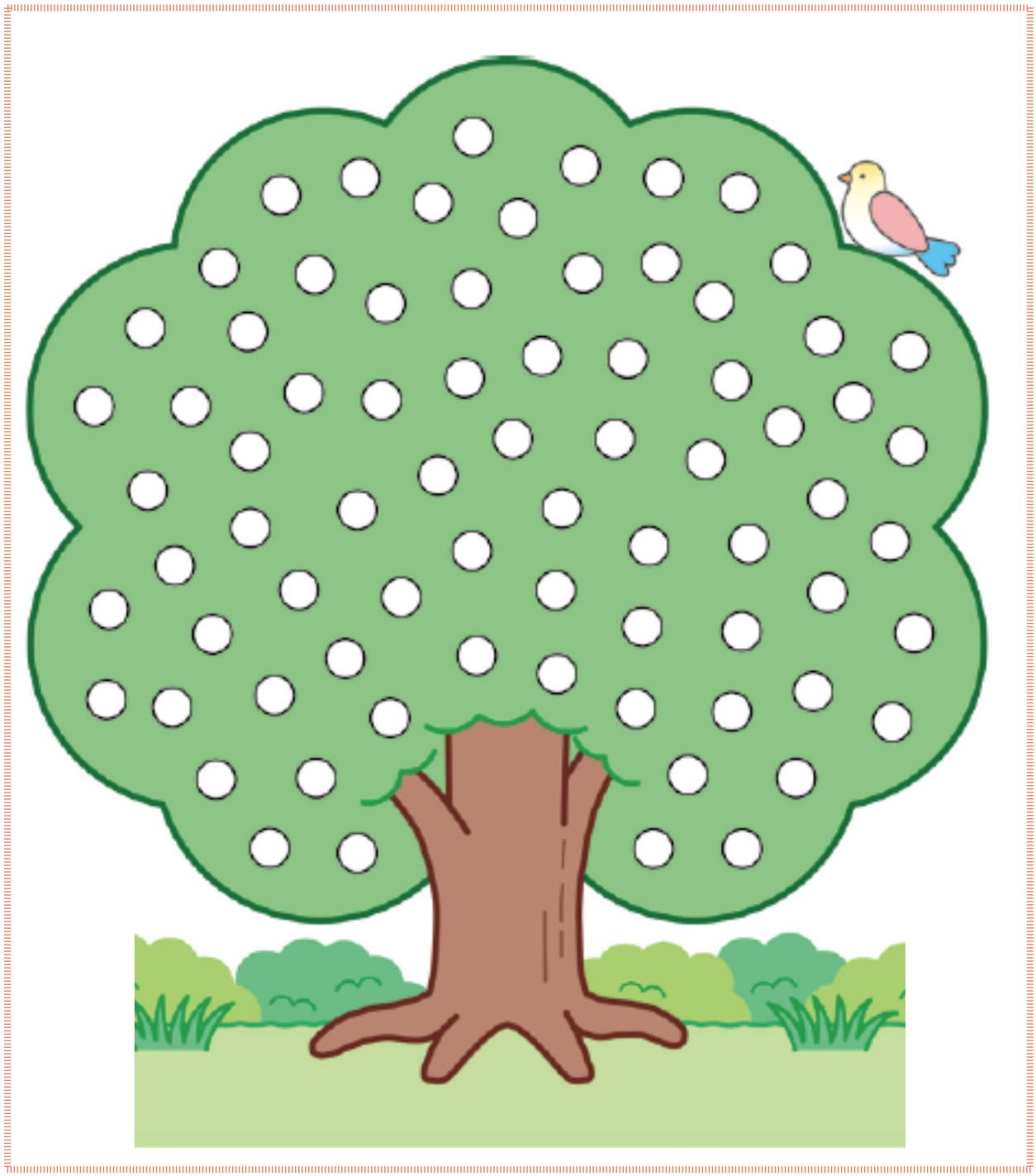

Pide a algún adulto que tome un minuto en un reloj. ¿Cuántos puntos alcanzas a pintar?

Isabel pintó los puntos del dibujo. ¿Cuántos puntos pintó?

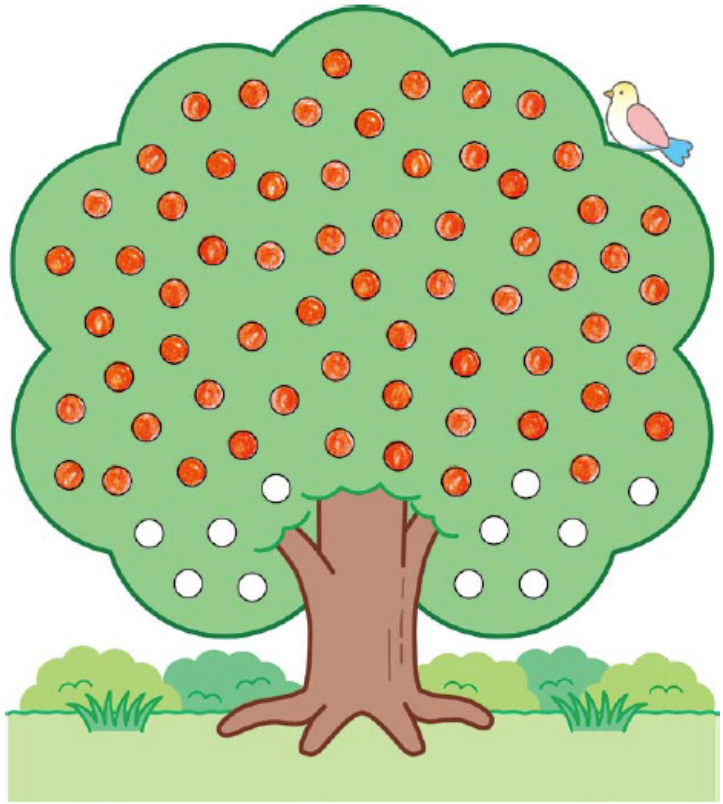

Los representó con cubos, ayúdala a completar los espacios en blanco:

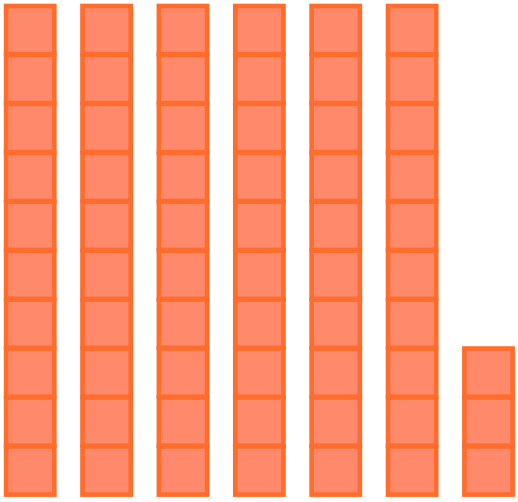

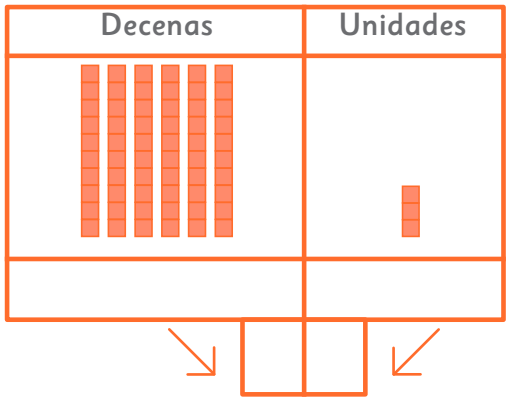

☐ en el lugar de las decenas

☐ en el de las unidades, por lo tanto es ☐